Zaznacz kółkiem bierkę przeciwnego koloru, którą powinien zbić biały goniec.

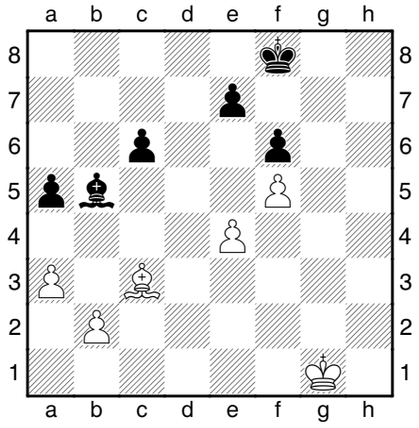

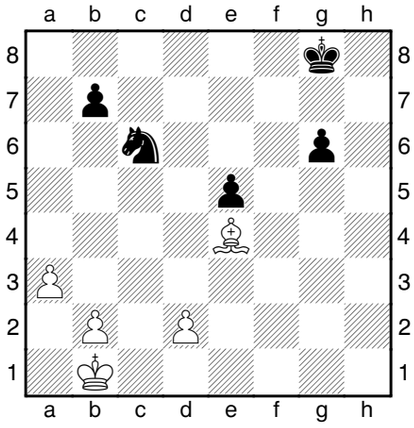

Które bierki powinna zbić czarna wieża? Zaznacz je kółkiem.

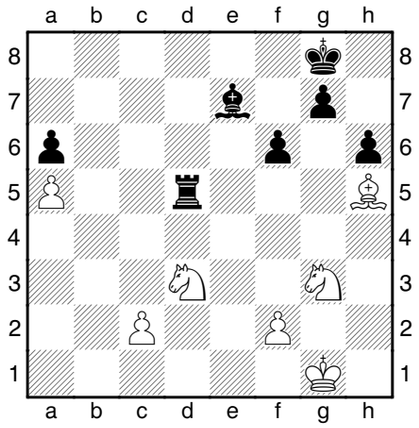

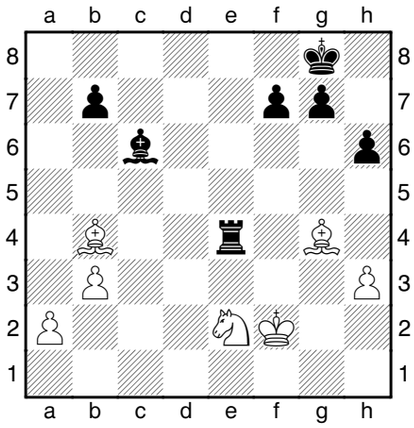

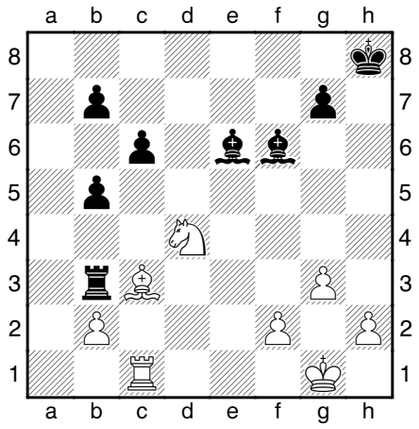

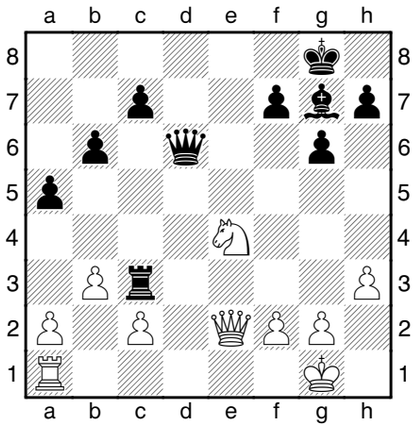

Jakie bicie skoczkiem powinny wykonać białe?